Ik kan sprongen van 2 maken.

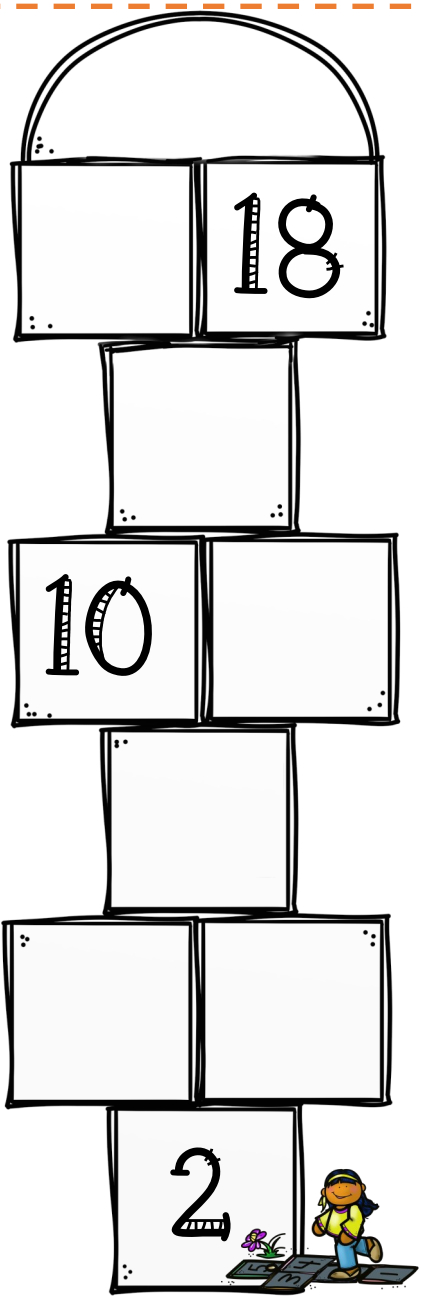

Ik vind het weggetje en kleur de hokjes

		4	6	7	5	18	22
		2	8	10	16	1	23
6	5	6	7	12	18	3	27
8	6	3	16	14	15	18	19
10	3	2	18	1	26	28	30
12	13	11	20	22	24		
20	17	15	14	25	27		

Hoeveel sokken aan de waslijn?

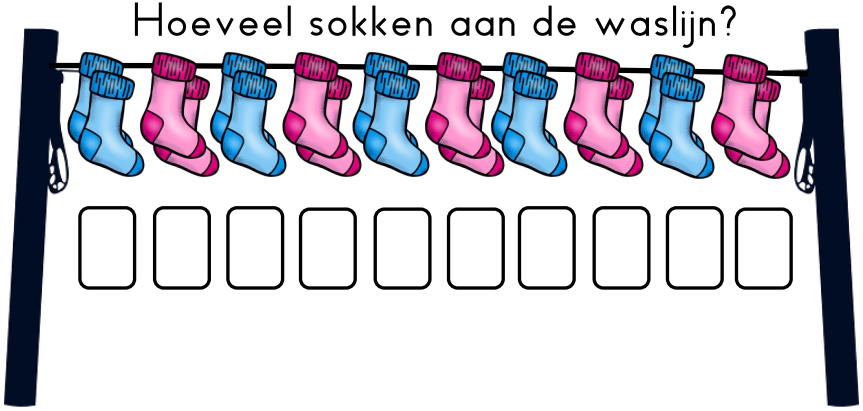

Hoeveel pootjes? Tel handig!

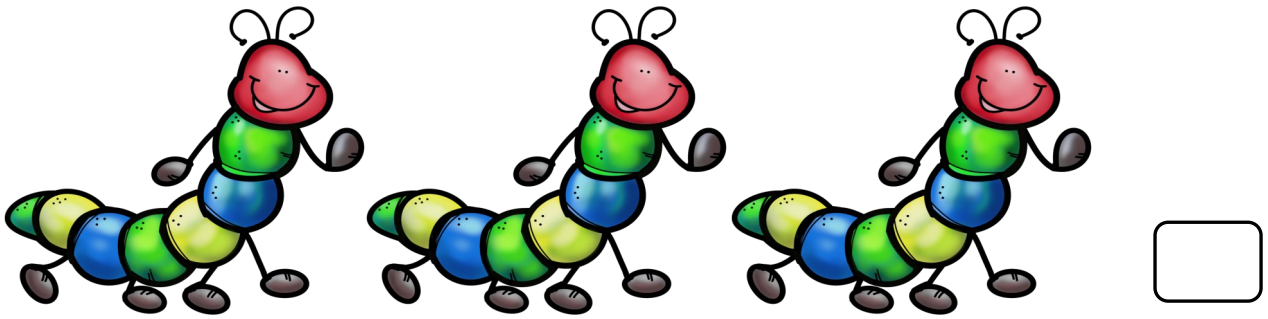

Ik kan sprongen van 2 tekenen.

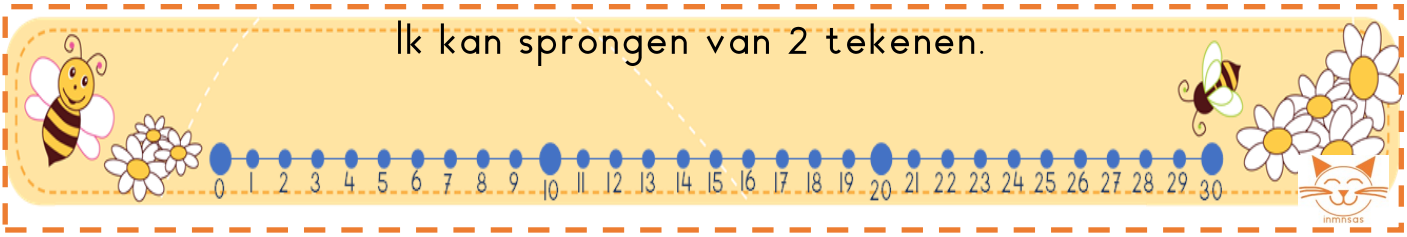